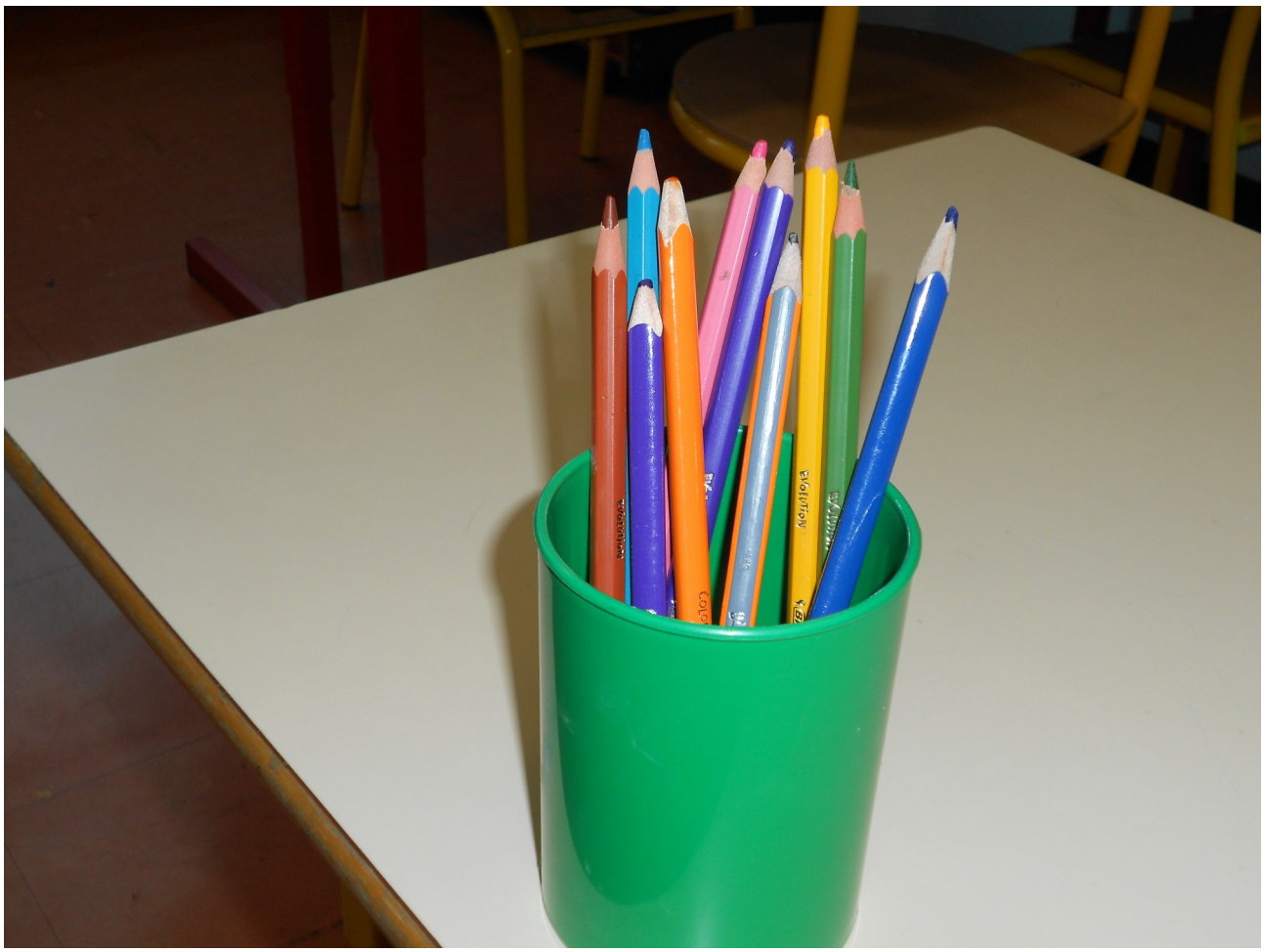

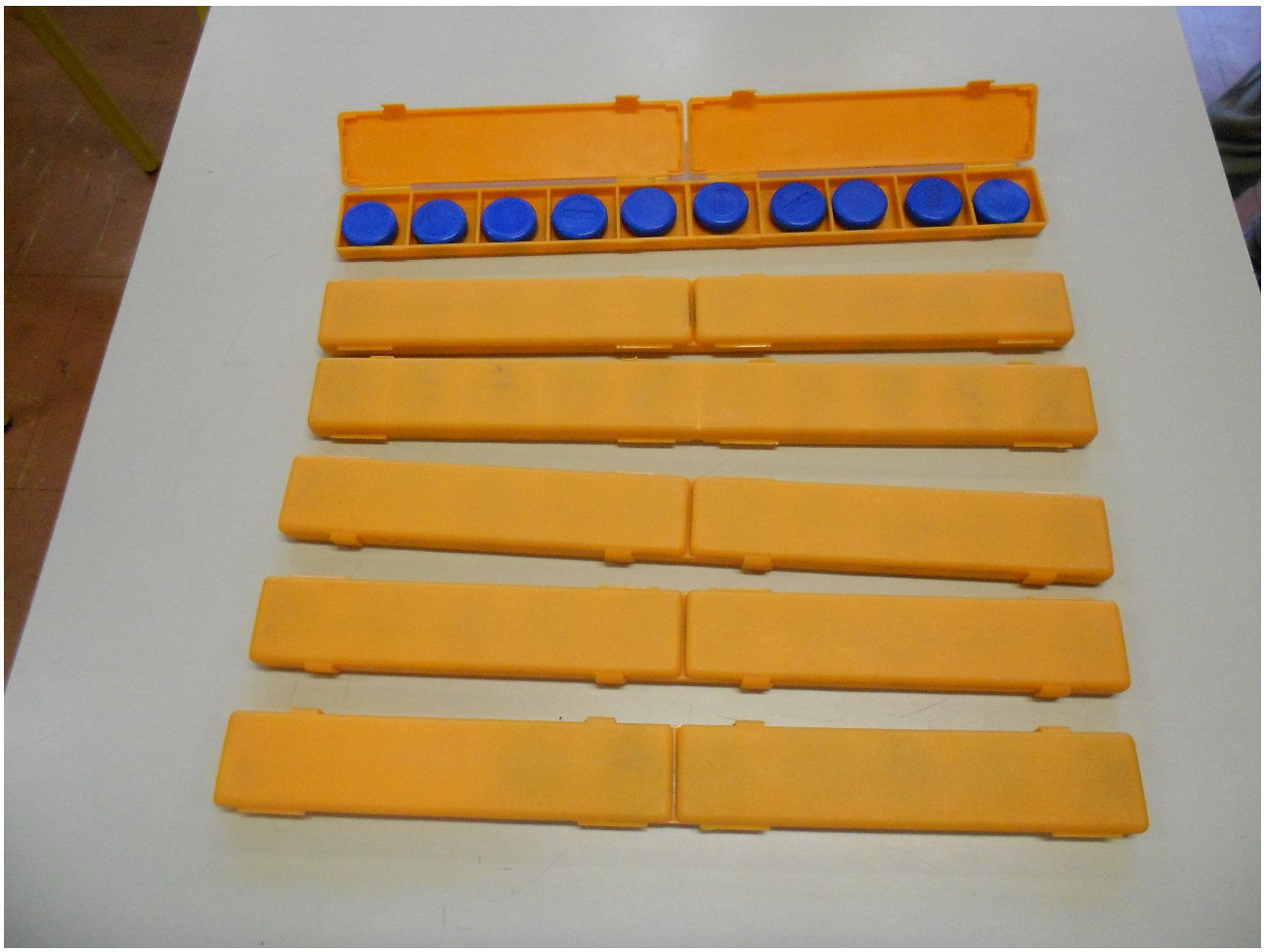

Si j'ai deux pots comme celui-ci et un crayon tout seul, combien est-ce-que j'ai de crayons?

Achille

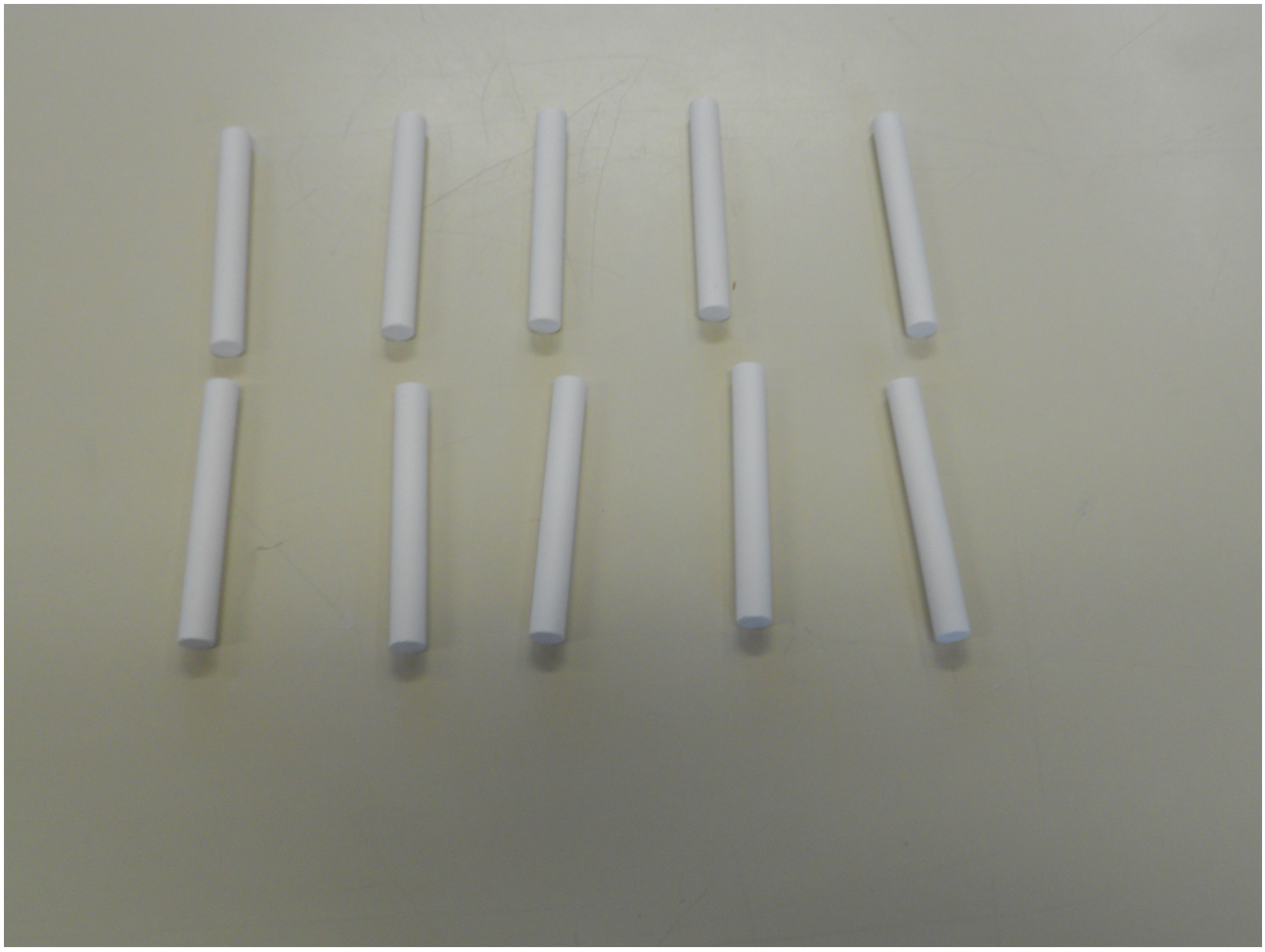

Combien y-a-t-il de jetons en tout?

Nisa

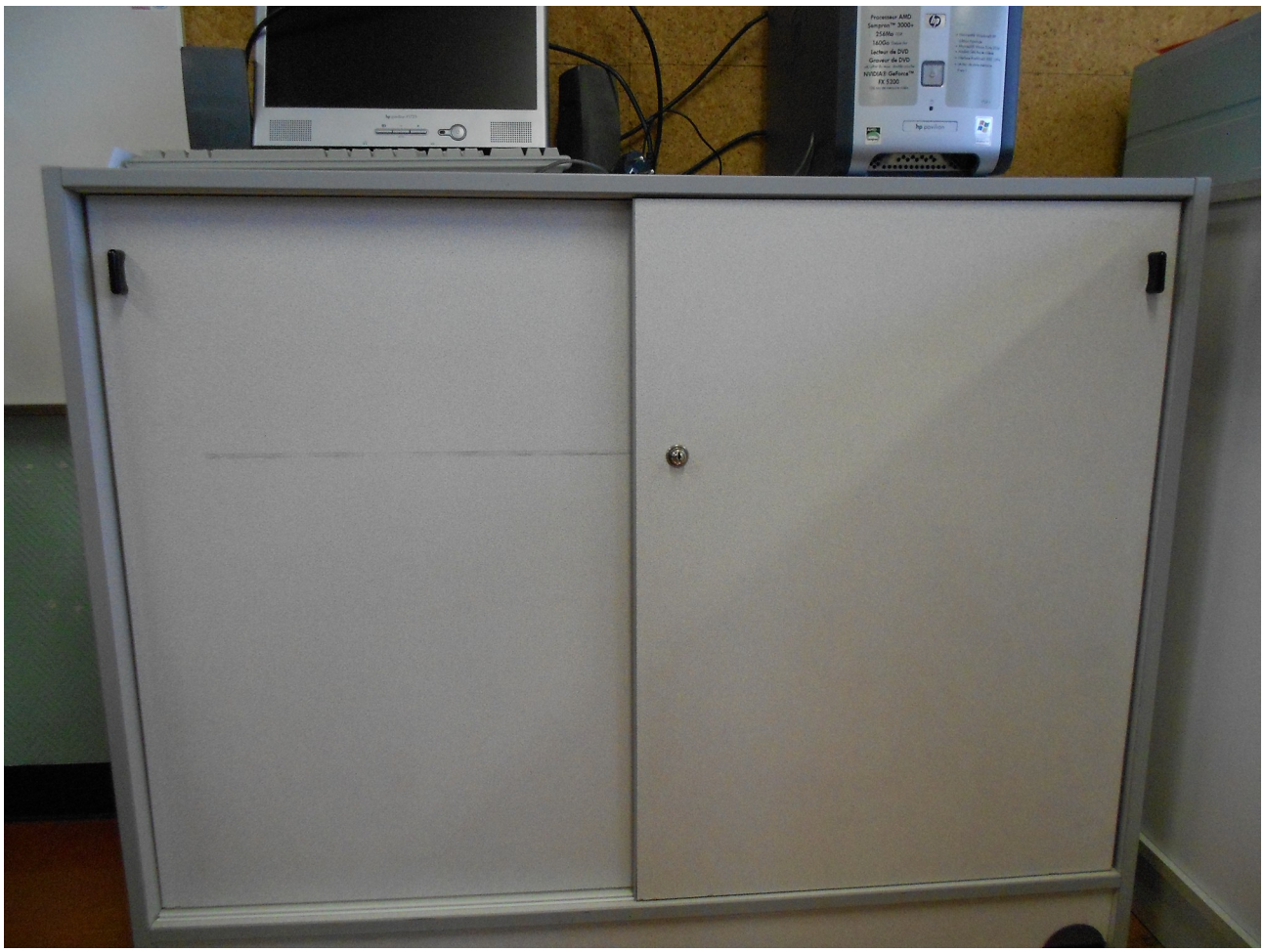

La maîtresse fait venir un enfant au tableau et il casse deux craies. Combien reste-t-il de craies ?

Aya

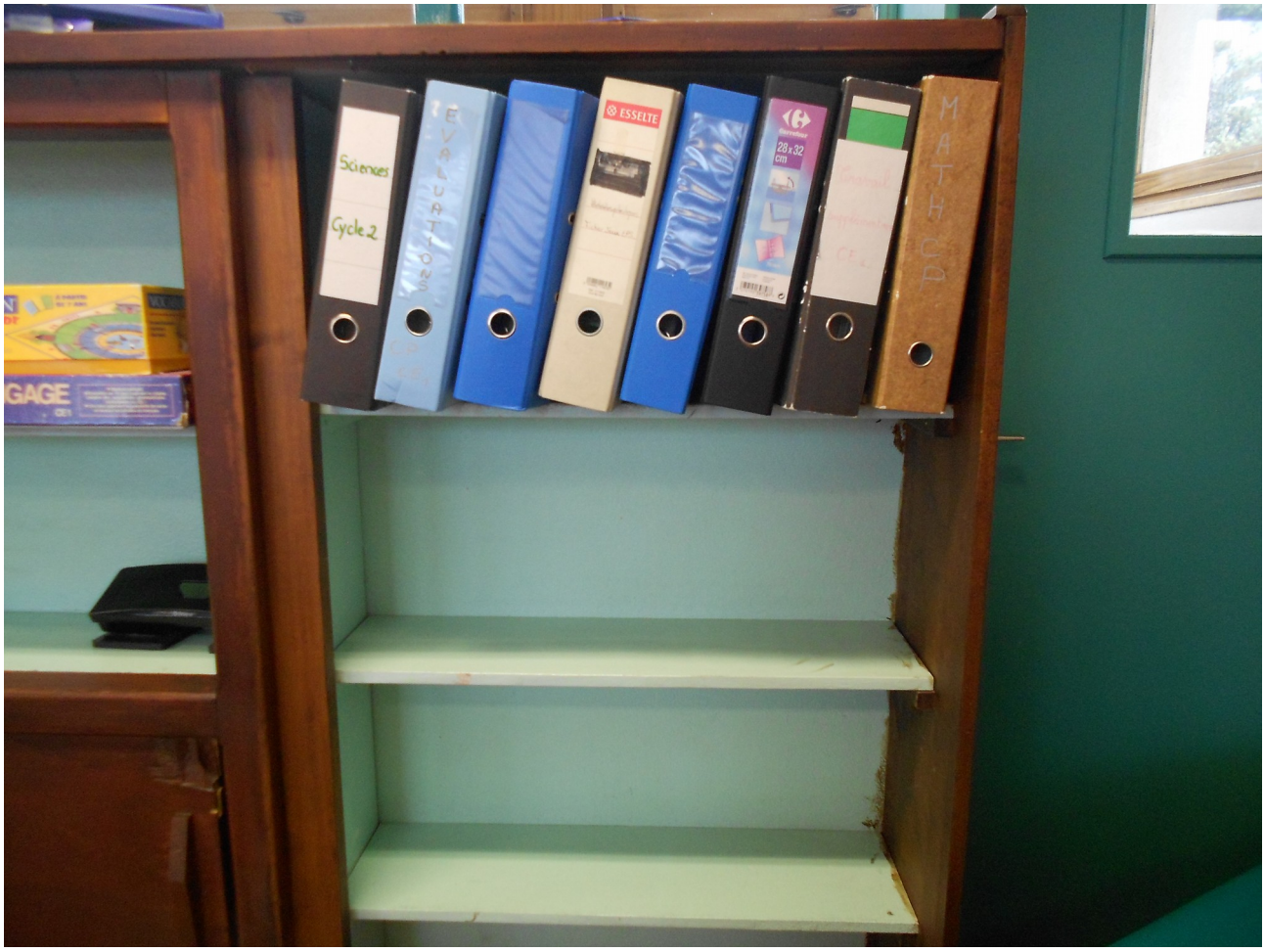

Dans la classe, il y a 3 placards.
Combien de portes y a-t-il?

Charles

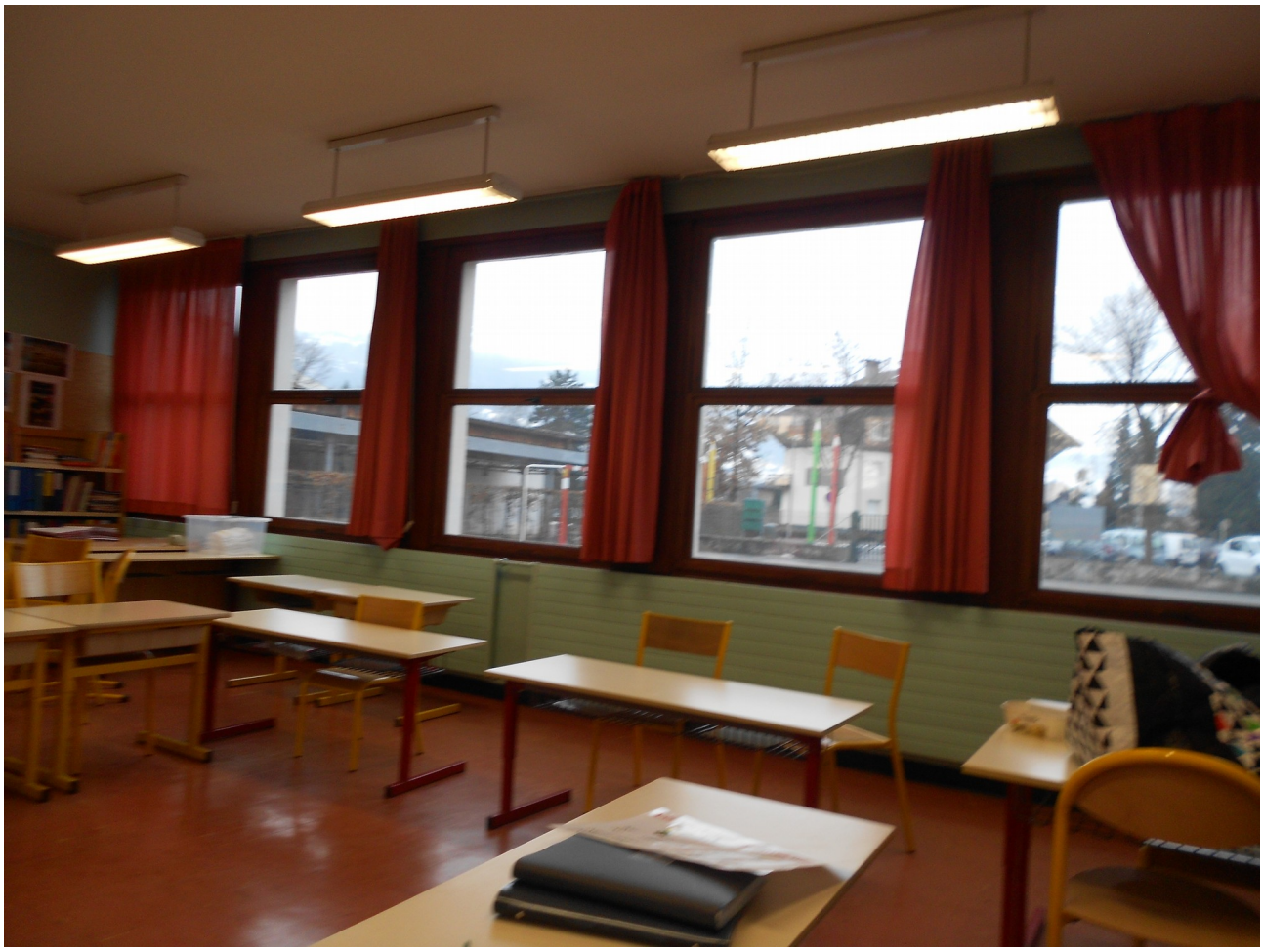

Combien peut-on-ranger de classeurs en tout sur les trois étagères ?

Doryane

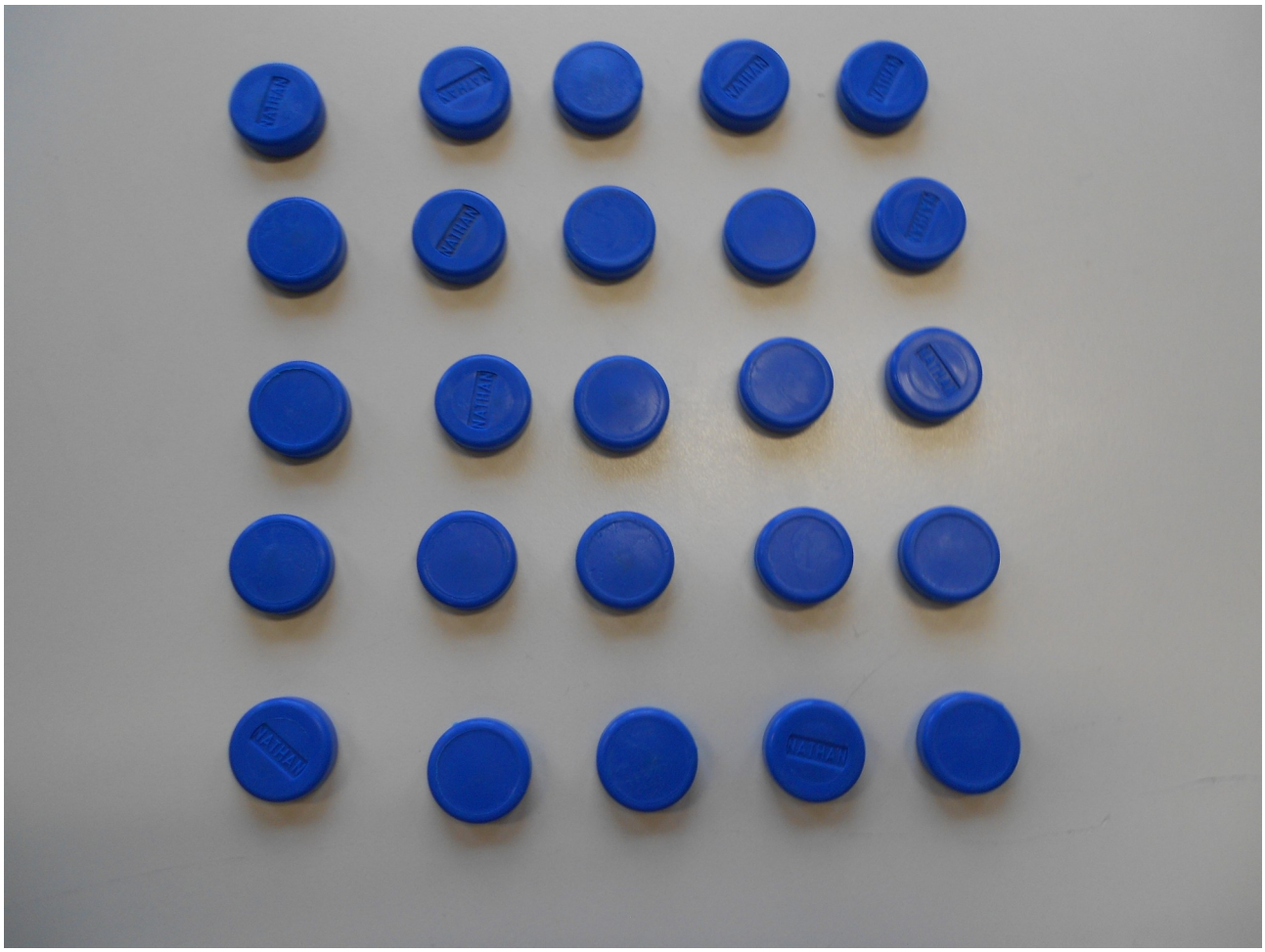

Dans l'école il y a 4 classes. Combien y-a-t-il de rideaux en tout ?

Jade

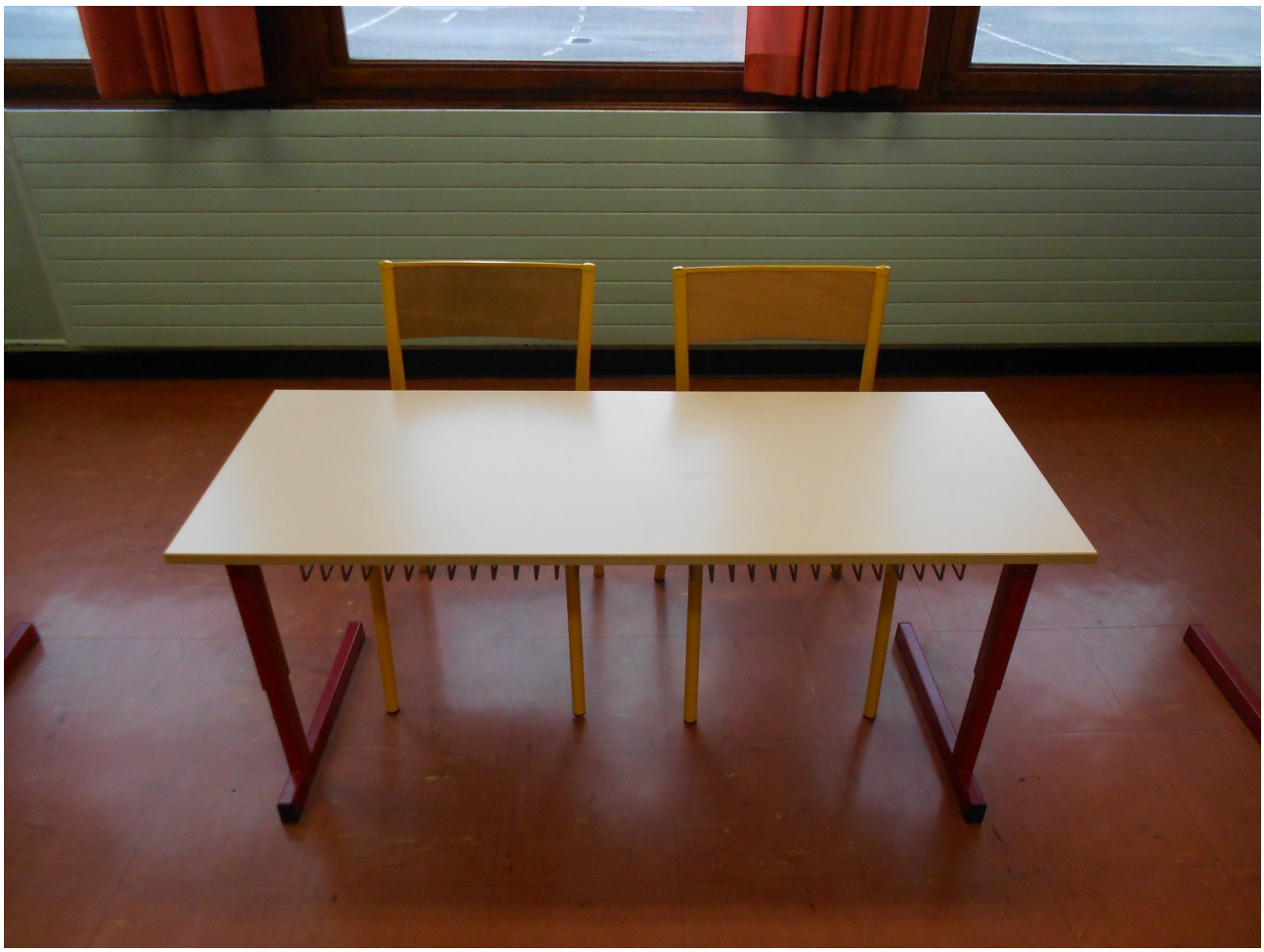

La maîtresse prend 12 pions. Combien lui en reste-t-il?

Kubra

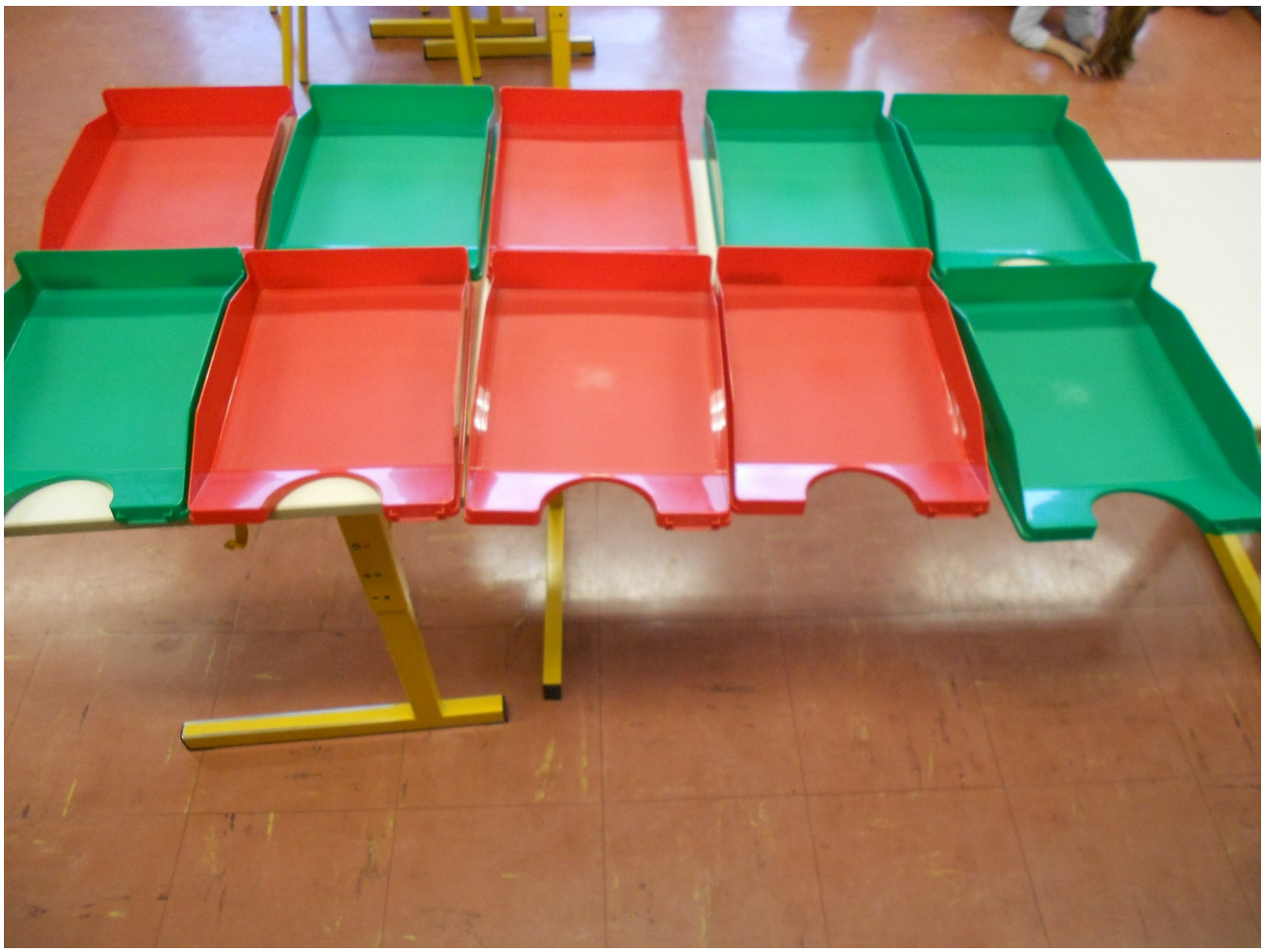

La maîtresse a 14 élèves. Combien de tables comme celle-ci lui faut-il ?

Laura

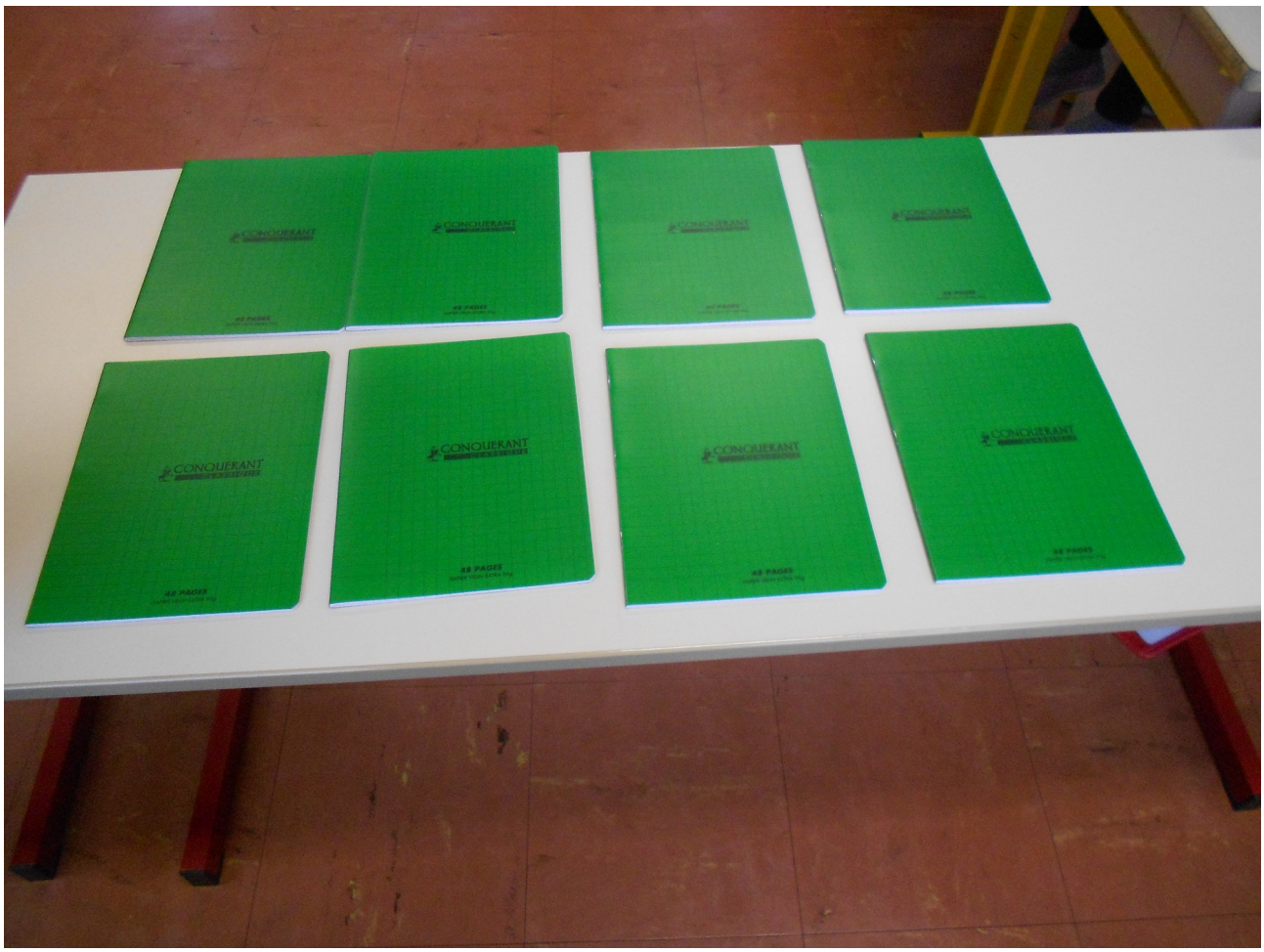

La maîtresse a 14 élèves dans sa classe. Chaque élève doit prendre un casier. Combien de casiers lui
manque-t-il ?

Lola

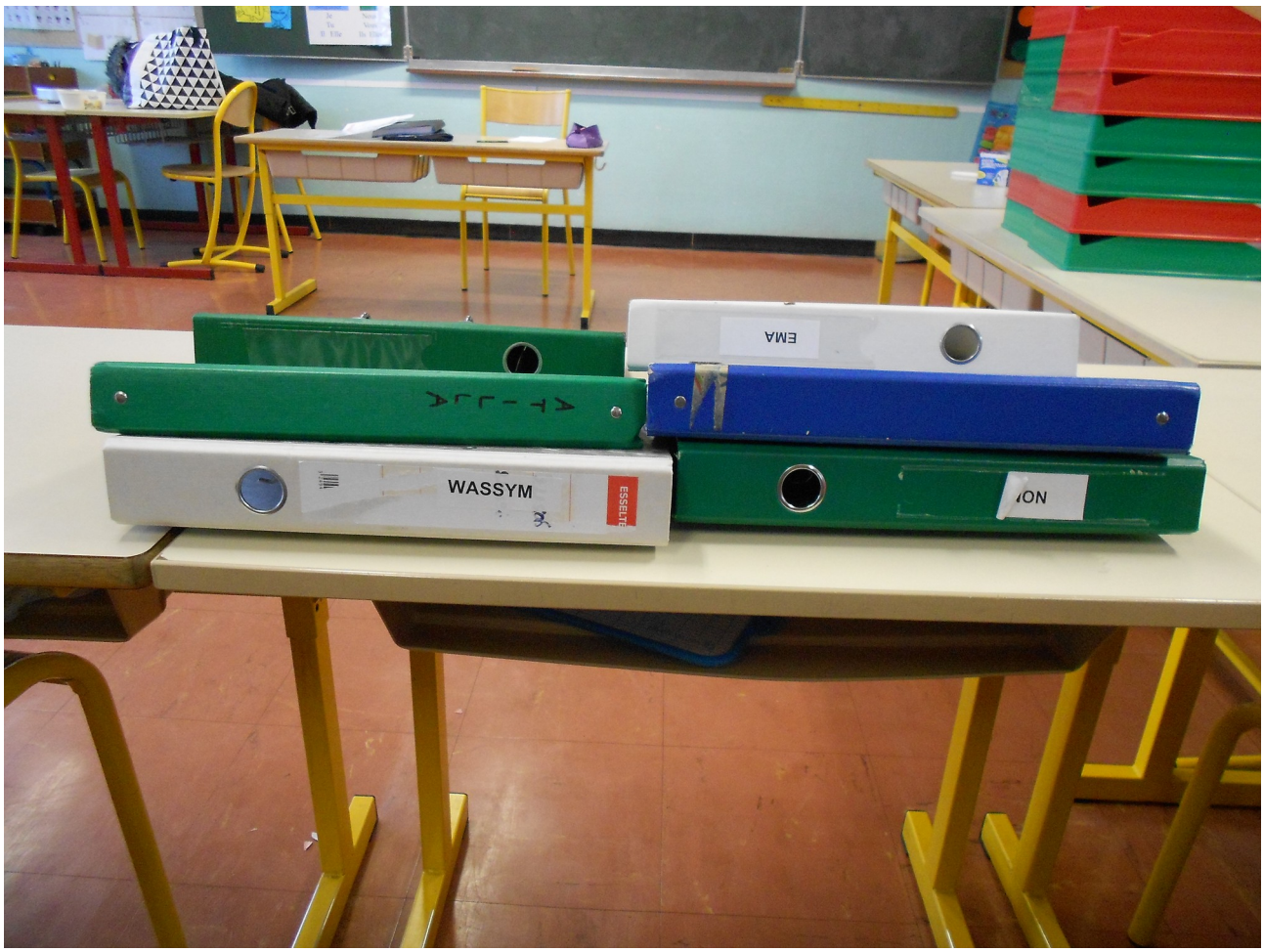

Si on me donne 3 cahiers, combien est-ce que j'aurais de cahiers en tout ?

Luna

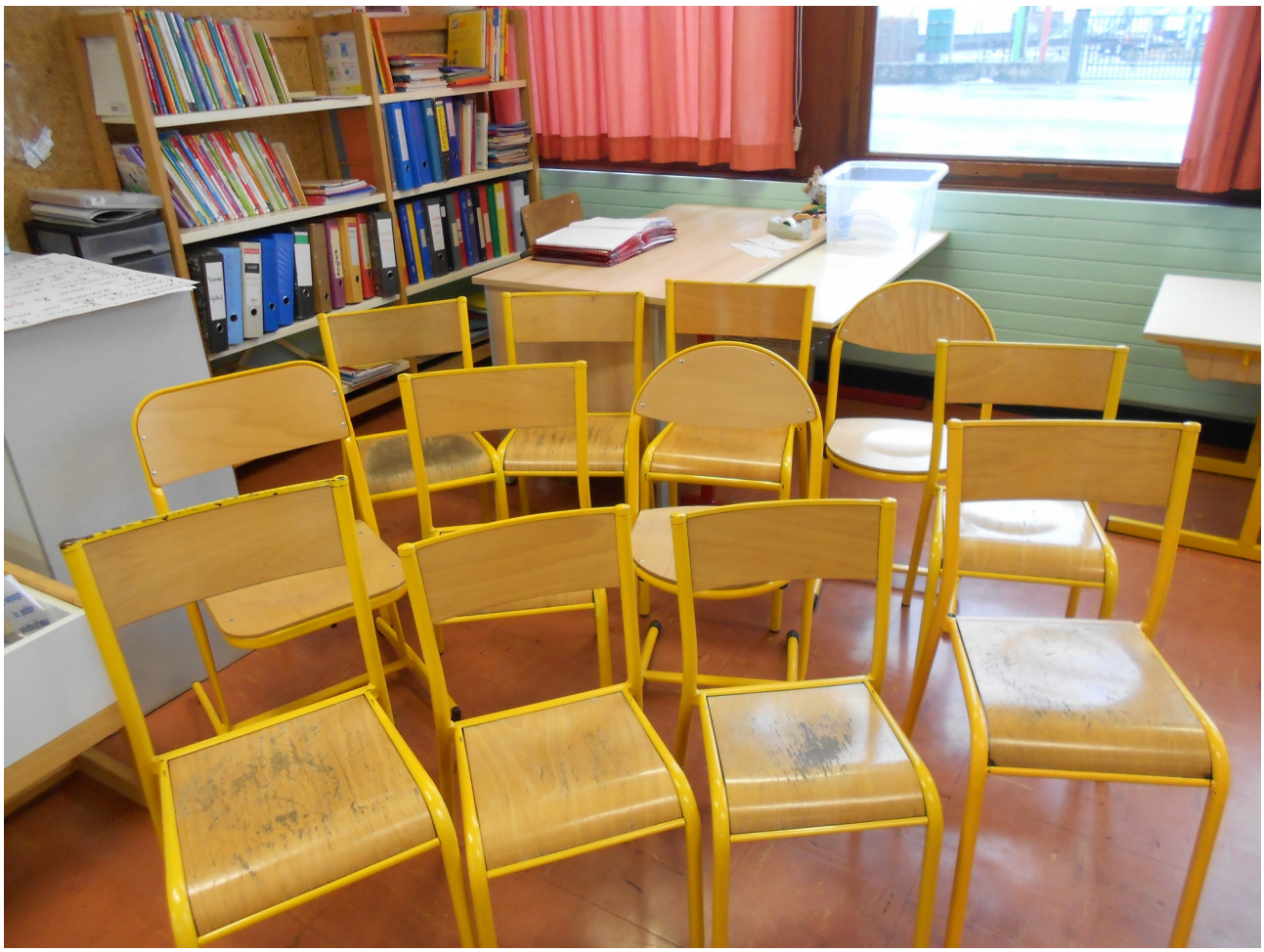

Tous mes élèves partent à la maison avec leur classeur. Un élève oublie de ramener le sien. Combien d'élèves me ramènent leur classeur ?

Martin

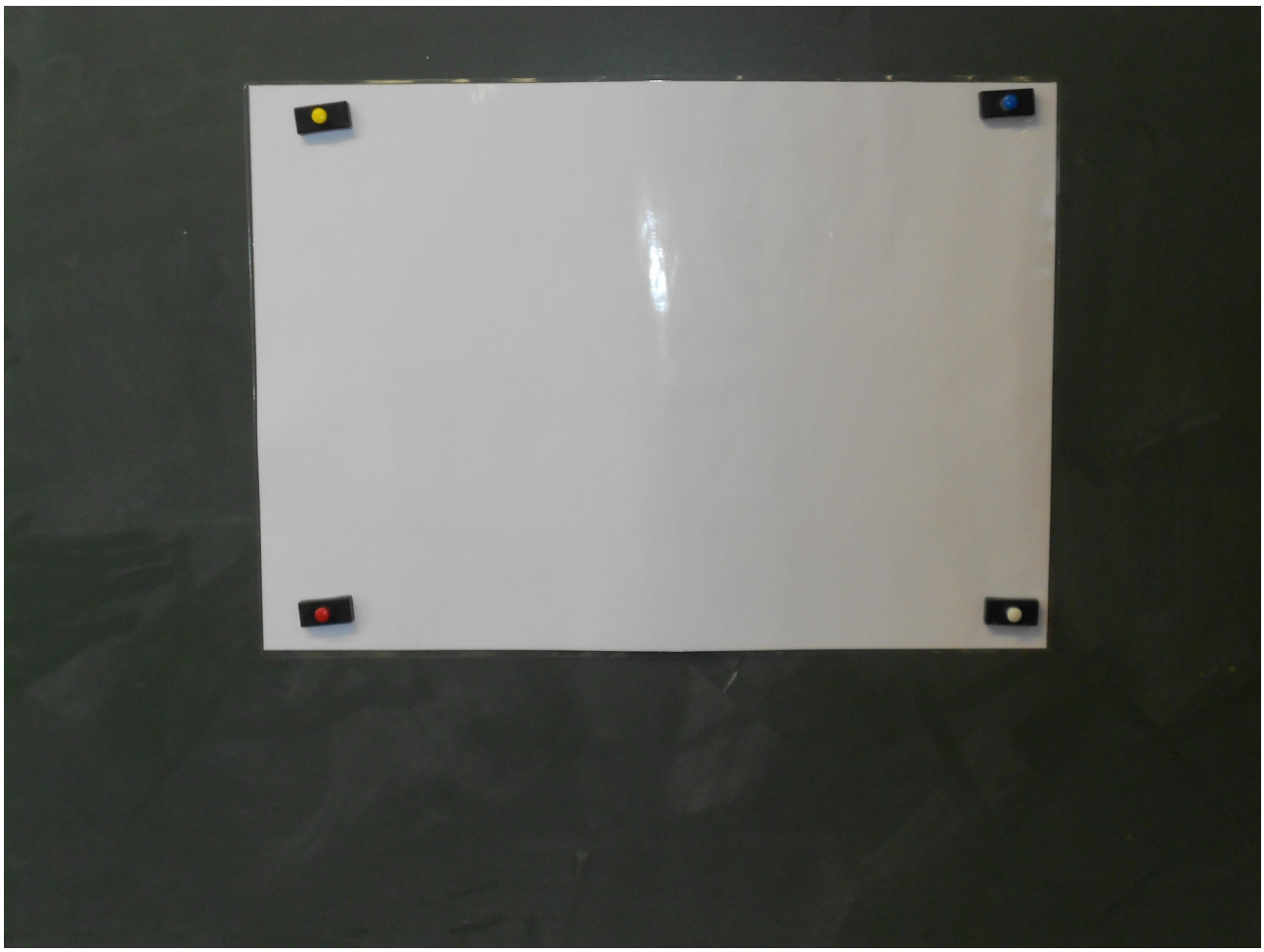

La maîtresse a 13 élèves dans sa classe. A-t-elle assez de chaises ?

Mélina

Si je veux faire tenir 2 feuilles, combien me faut-il d'aimants ?

Tiago